どちらが　おおいかな？

なまえ

❓ どちらが おおいでしょうか？かぞえて くらべましょう。

えの かずを かぞえよう

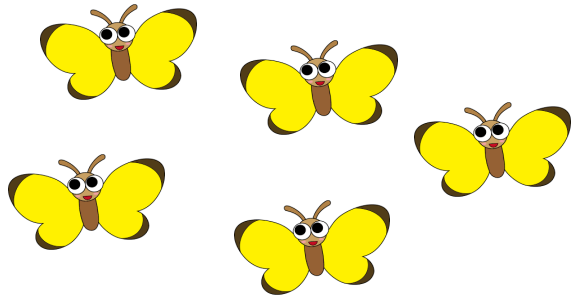

○に いろを ぬろう

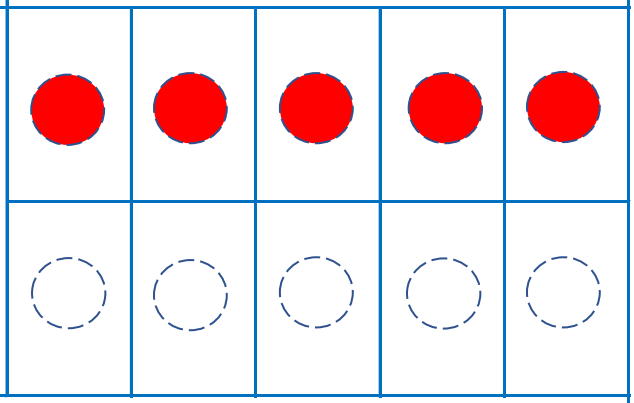

すうじに　○(まる)をしよう

1	2	3	4	5	6	7	8	9	10

おおいほうに○をしよう

えの かずを かぞえよう

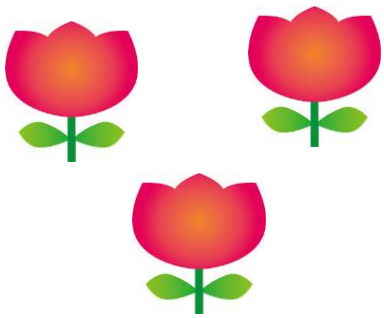

○に いろを ぬろう

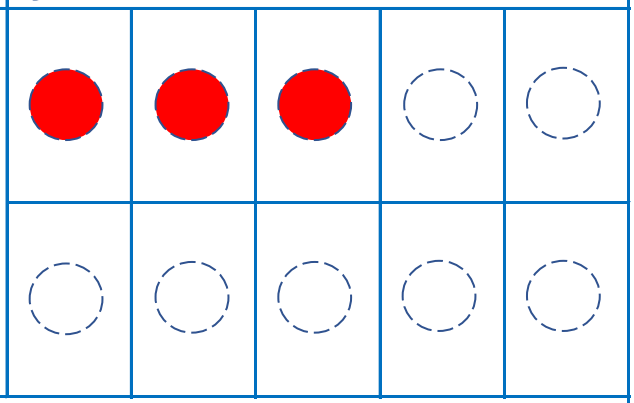

すうじに　○(まる)をしよう

1	2	3	4	5	6	7	8	9	10