どちらが　おおいかな？

なまえ

❓ どちらが おおいでしょうか？かぞえて くらべましょう。

えの かずを かぞえよう

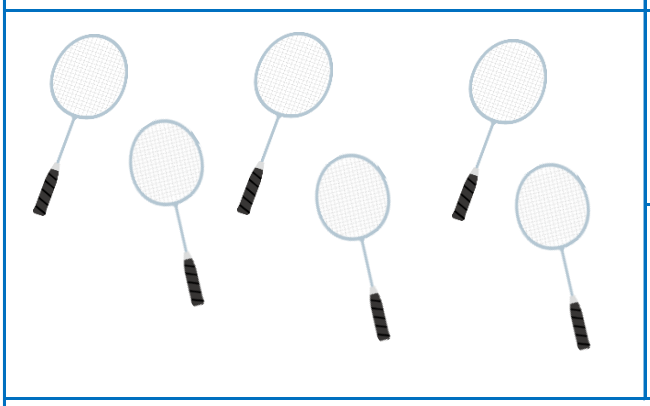

◯に いろを ぬろう

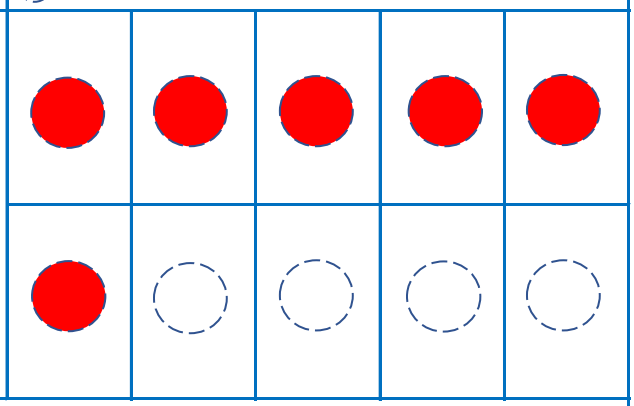

すうじに　◯(まる)をしよう

1	2	3	4	5	6	7	8	9	10

おおいほうに◯をしよう

えの かずを かぞえよう

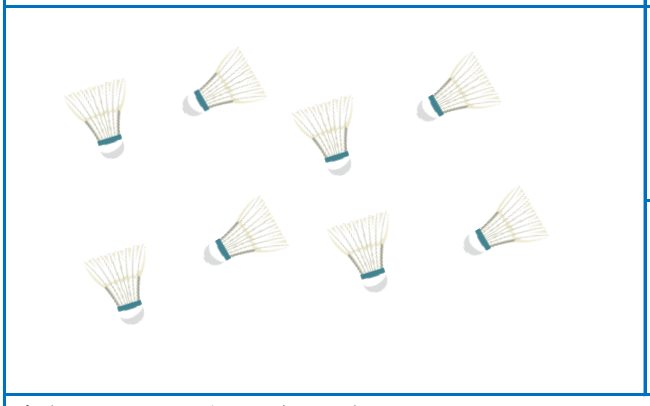

◯に いろを ぬろう

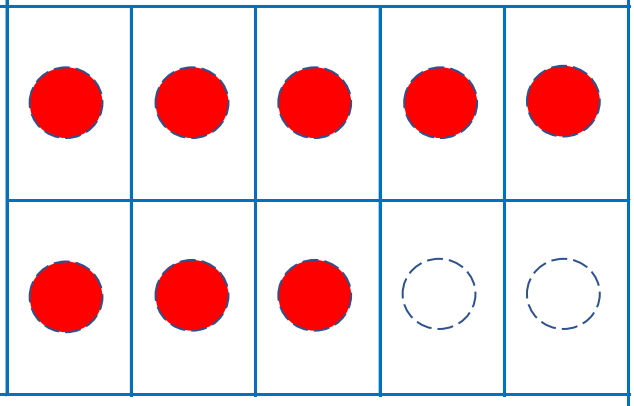

すうじに　◯(まる)をしよう

1	2	3	4	5	6	7	8	9	10