どちらが　おおいかな？

なまえ

どちらが おおいでしょうか？かぞえて くらべましょう。

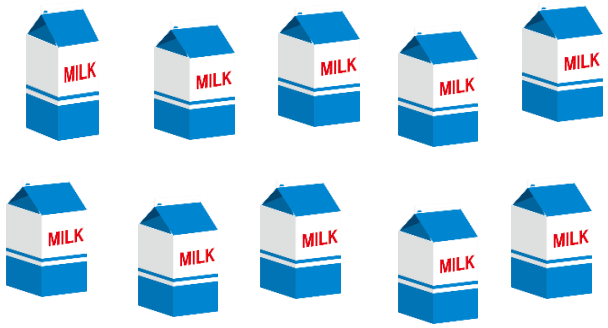

えの かずを かぞえよう

○に いろを ぬろう

すうじに　○(まる)をしよう

1	2	3	4	5	6	7	8	9	10

おおいほうに○をしよう

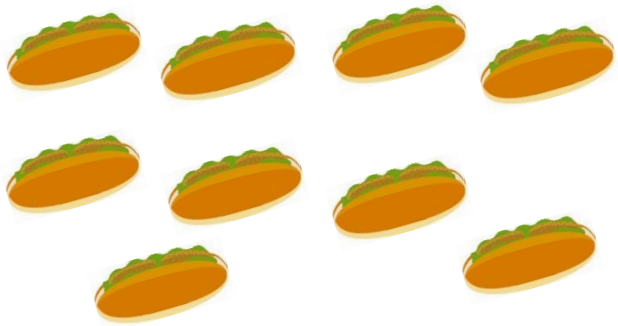

えの かずを かぞえよう

○に いろを ぬろう

すうじに　○(まる)をしよう

1	2	3	4	5	6	7	8	9	10