かけ算をしよう(2)

なまえ

□に　あてはまる　数を　かきましょう。

①

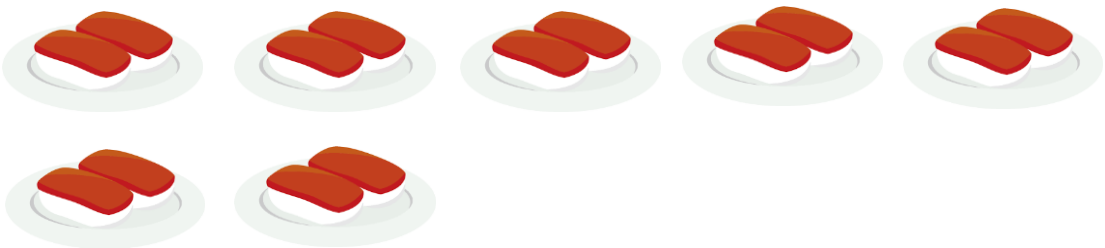

□ × □ ＝ □

かんずつ　さら分　かん

②

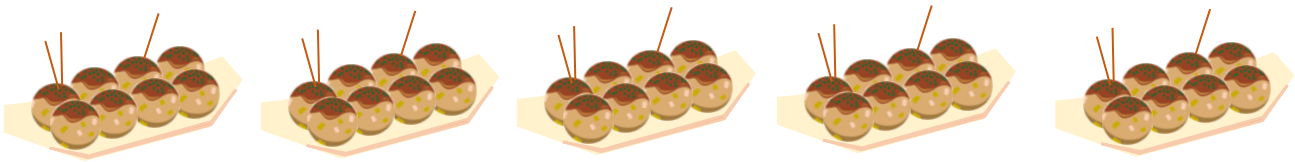

□ × □ ＝ □

こずつ　ふね分　こ

③

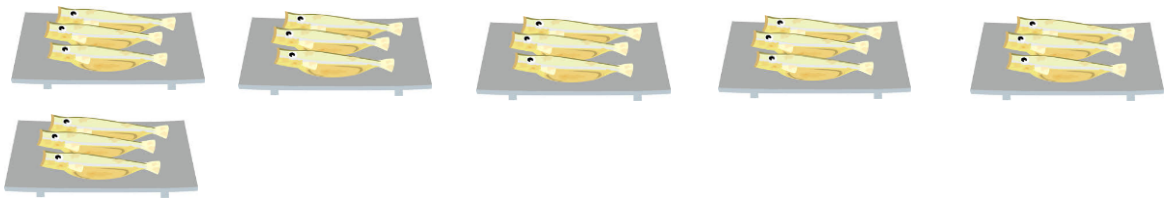

□ × □ ＝ □

匹ずつ　さら分　匹

④

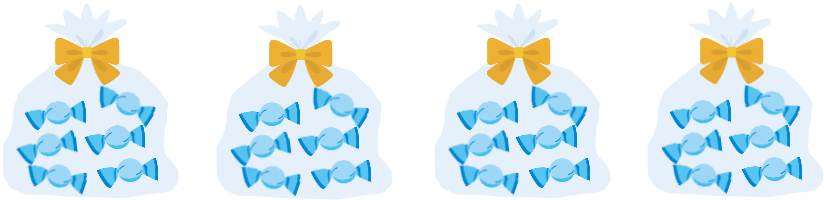

□ × □ ＝ □

こずつ　ふくろ分　こ